Chcę samemu !

wychowanie, edukacja, pedagogika Montessori

Zestaw kart pracy: letnia matematyka

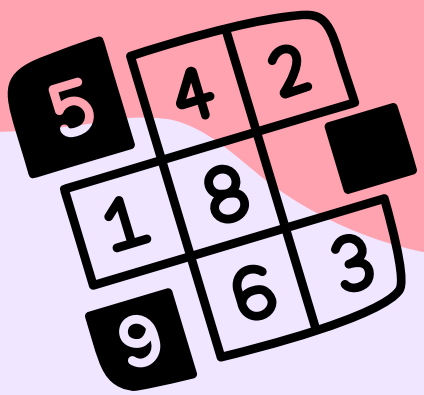

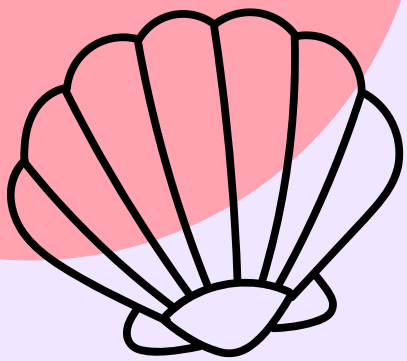

chcesamemu.online

LATO

Policz elementy i zaznacz prawidłową liczbę.

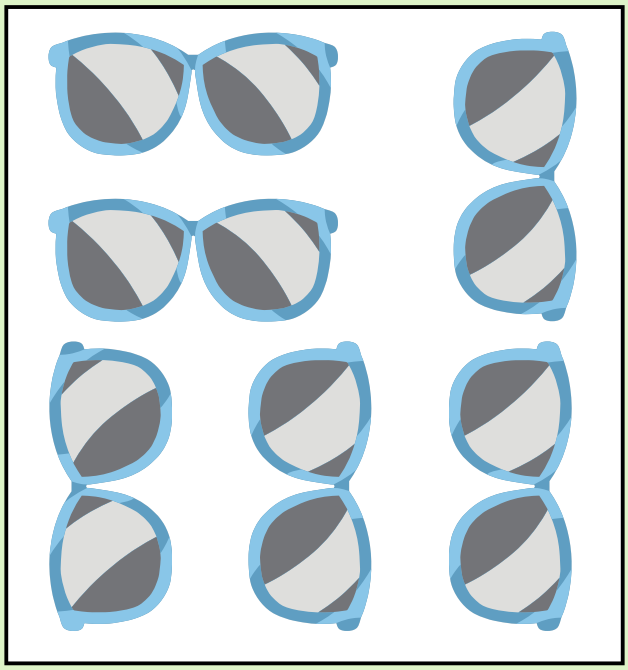

6 12 8 4

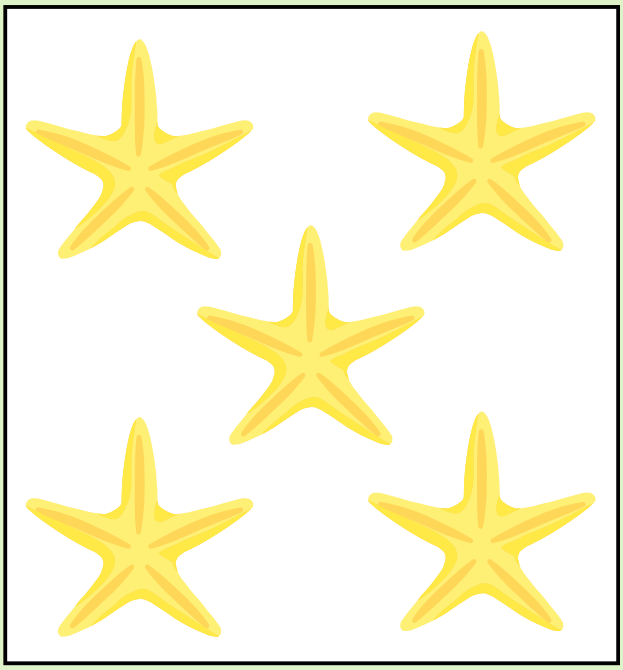

4 5 6 7

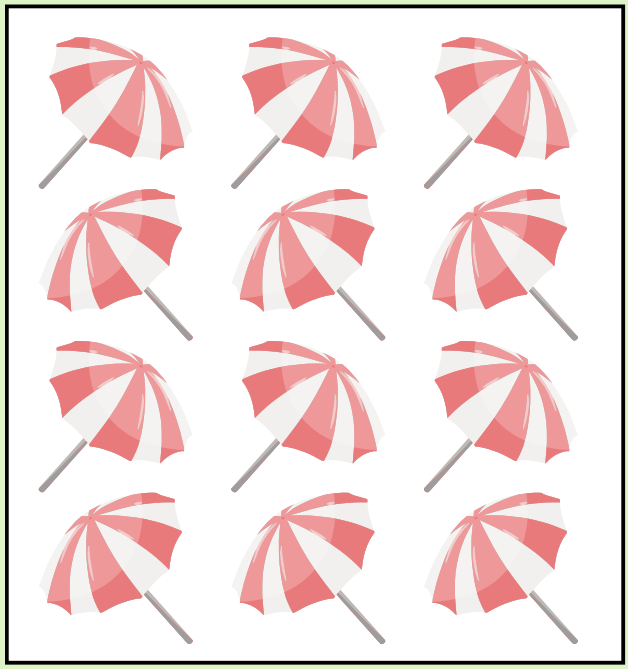

10 11 12 14

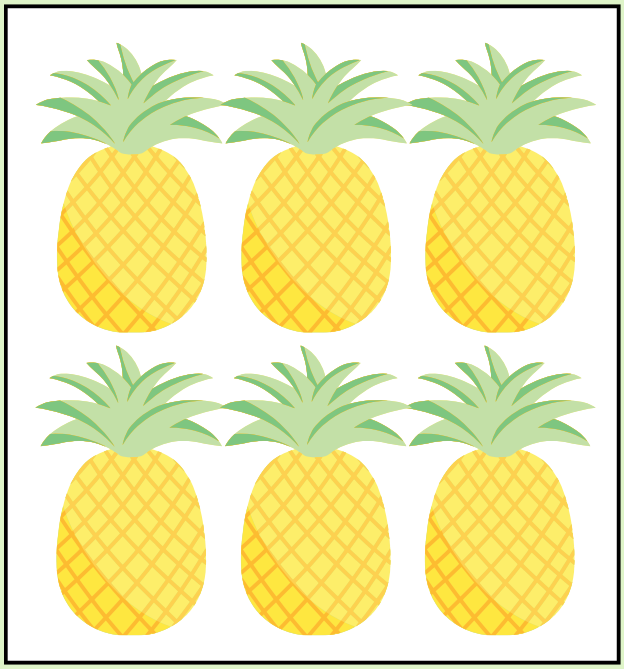

5 8 4 6

Pokoloruj

Pokoloruj taką samą ilość elementów jaką wskazuje cyfra obok.

8	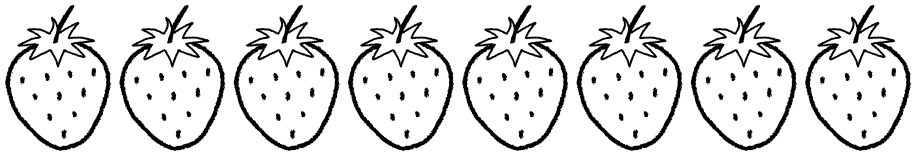
7	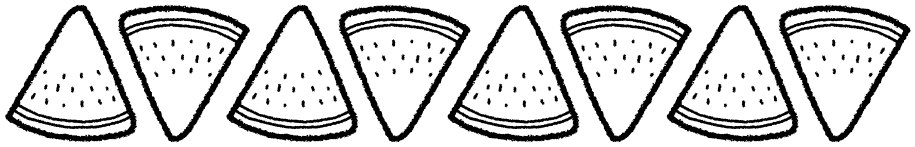
2	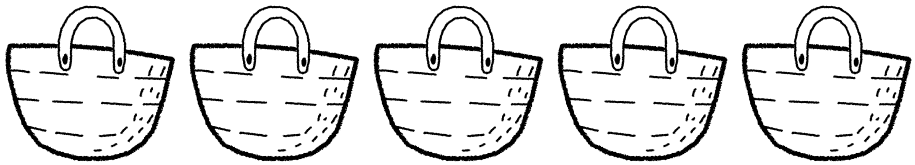
4	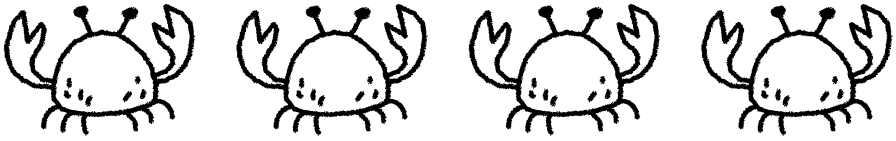
1	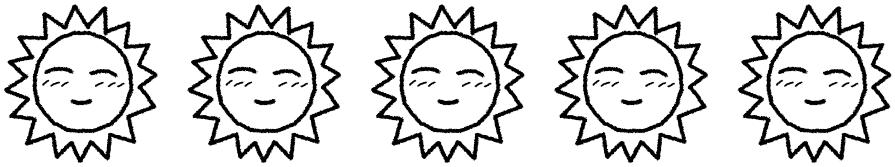
6	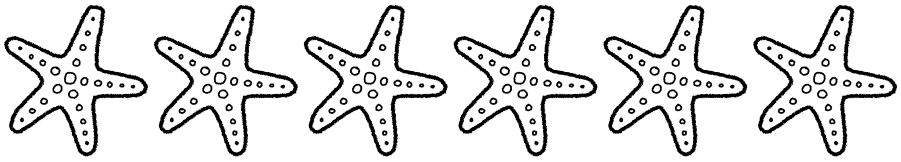
5	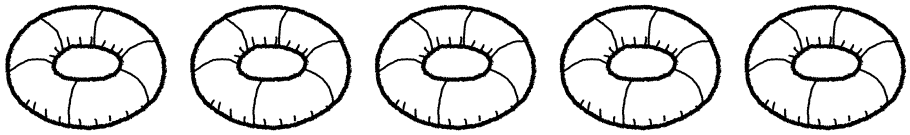
3	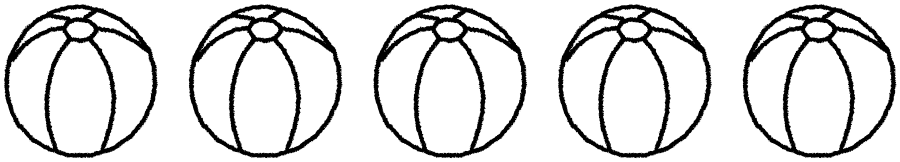

Policz i zapisz!

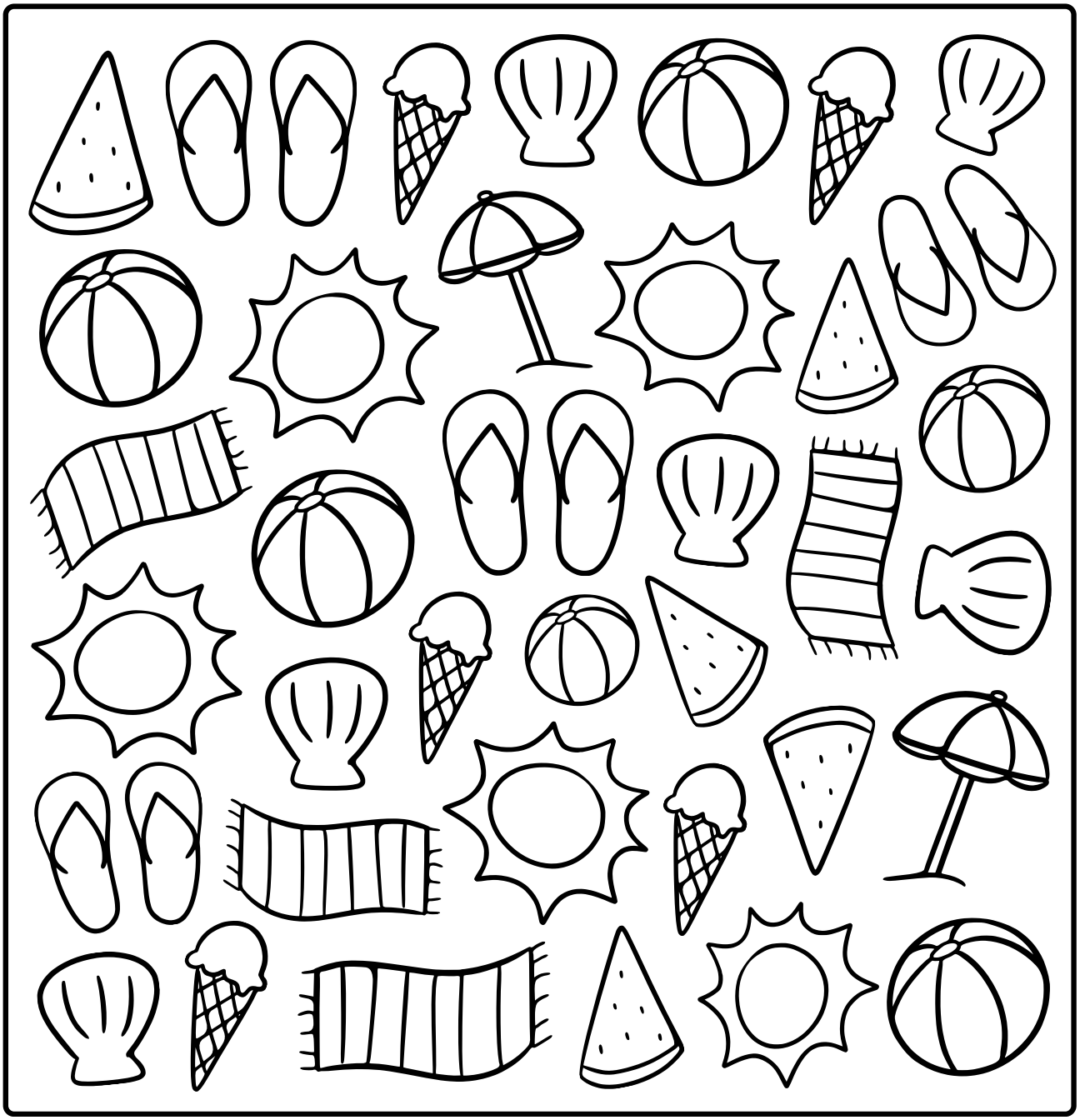

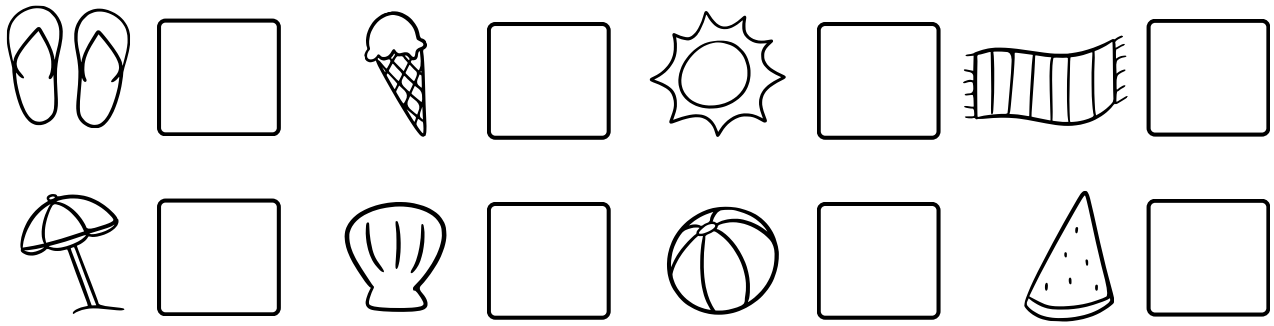

Policz te same elementy i zapisz ich ilość w odpowiedniej kratce.

Narysuj!

Odczytaj liczbę i narysuj tyle elementów, ile wskazuje.

3 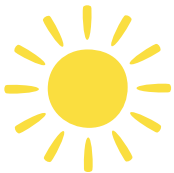

7 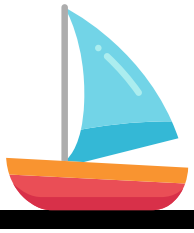

10 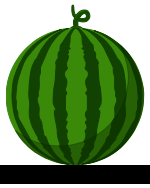

Zadanie z treścią

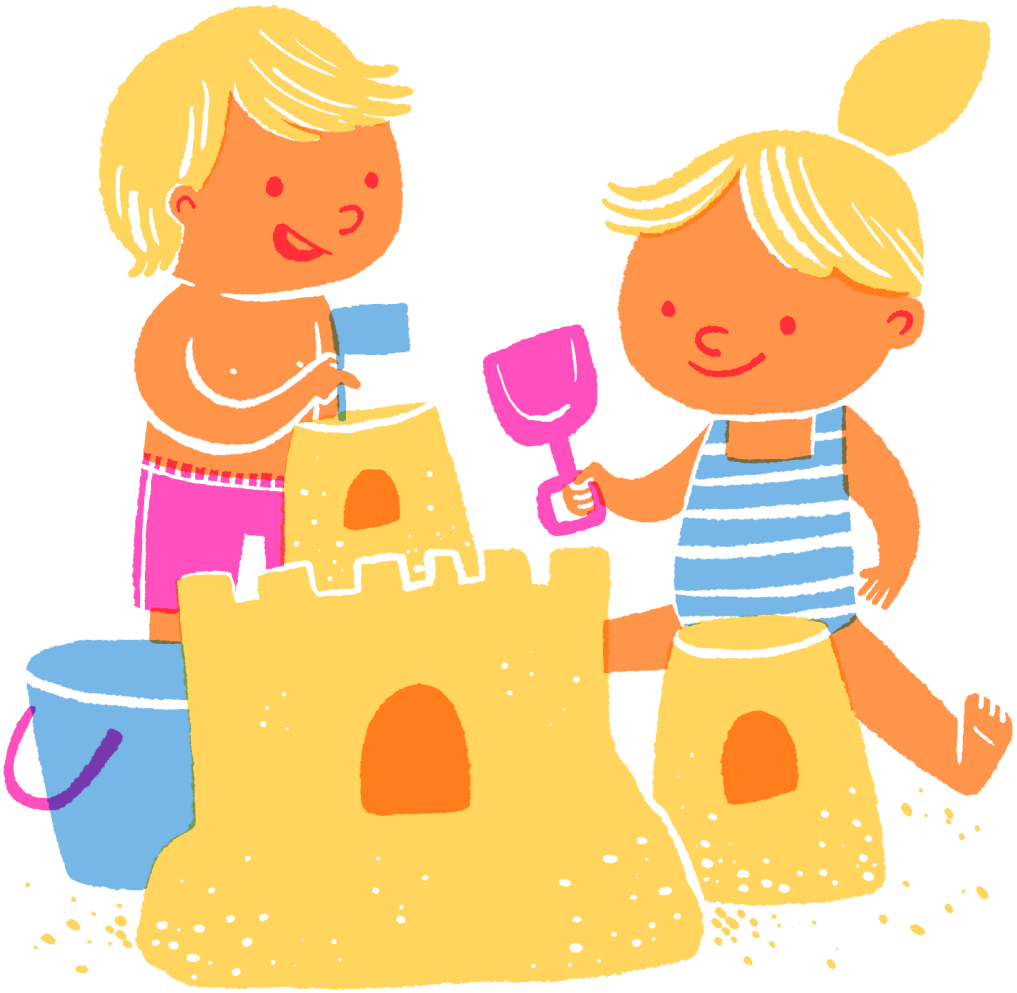

Kasia i Tomek wyjechali na wakacje nad morze. Każdy z nich dostał 100zł kieszonkowego.

Zadanie 1

Kasia wydała 75zł na pamiątki i jedzenie, a Tomek 10zł więcej. Ile pieniędzy zostało Kasi, a ile Tomkowi?

Obliczenia

Odpowiedź

.....

.....

Zadanie 2

Kasia i Tomek chcieli kupić wspólnie, z reszty pieniędzy, pamiątkę dla rodziców, która kosztowała 25zł. Czy starczy im pieniędzy?

Obliczenia

Odpowiedź

.....

.....

Zadanie 3

Gdyby Tomek wydał tyle samo pieniędzy co Kasia, to czy starczyłoby im wspólnie na zabawkę, która kosztuje 50zł?

Obliczenia

Odpowiedź

.....

.....